ZEMEPISNÉ HÁDANKY 6.

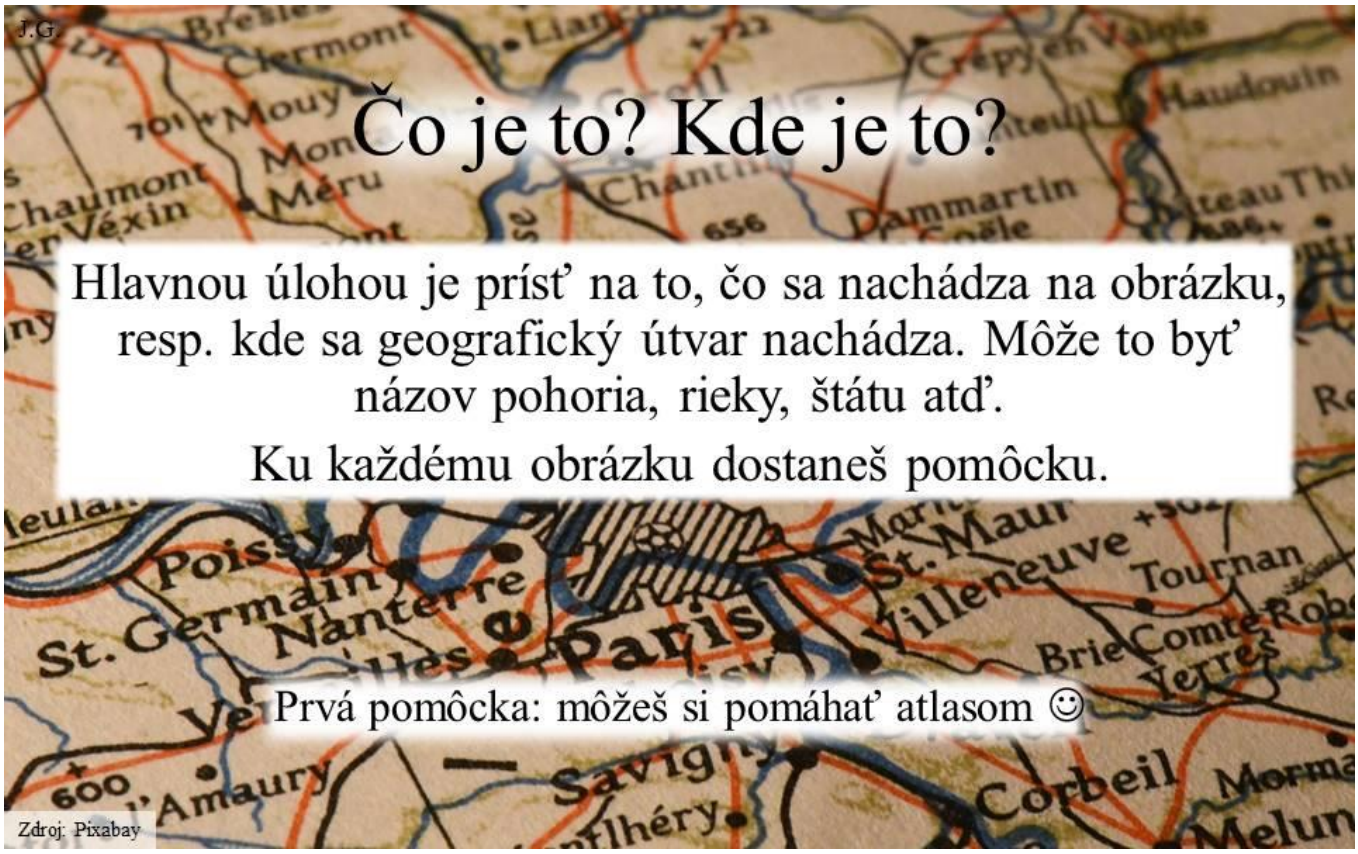

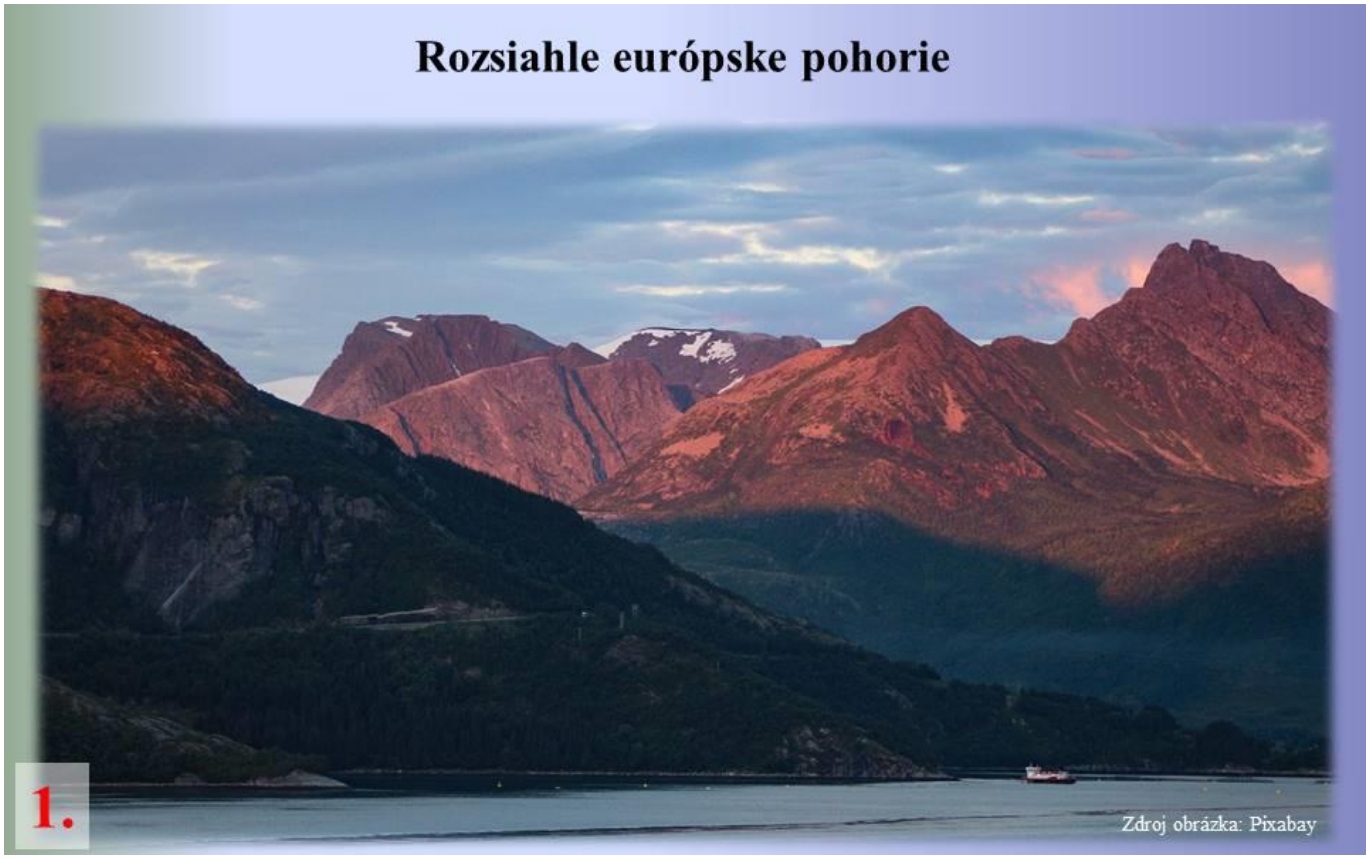

Pomôcka: aj za polárnym kruhom

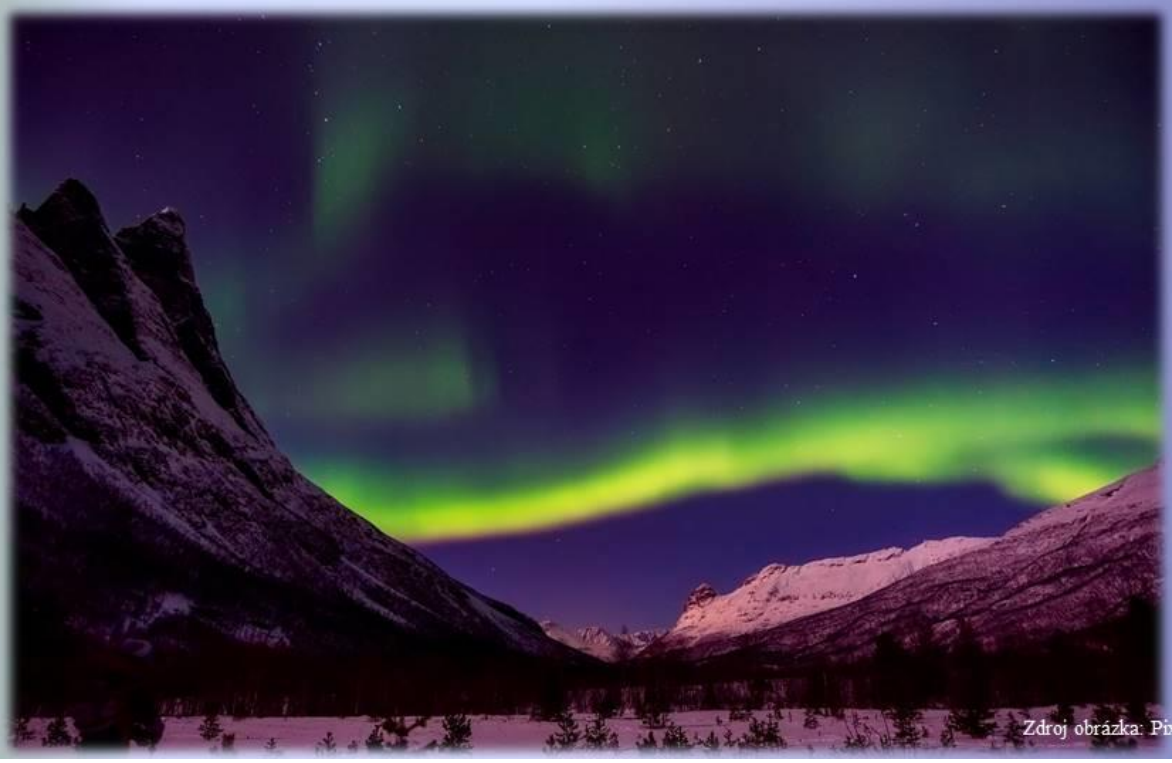

1.

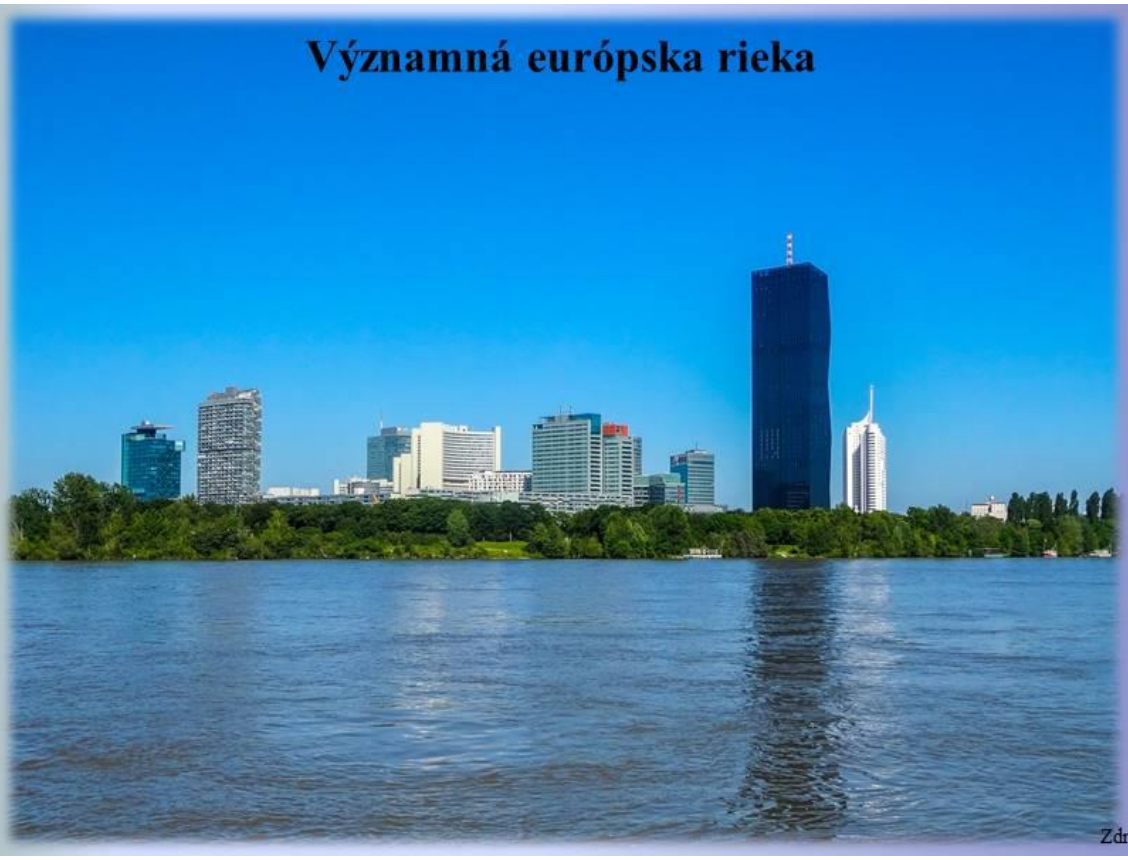

Zdroj obrázka: Pixabay

Významná európska rieka

2.

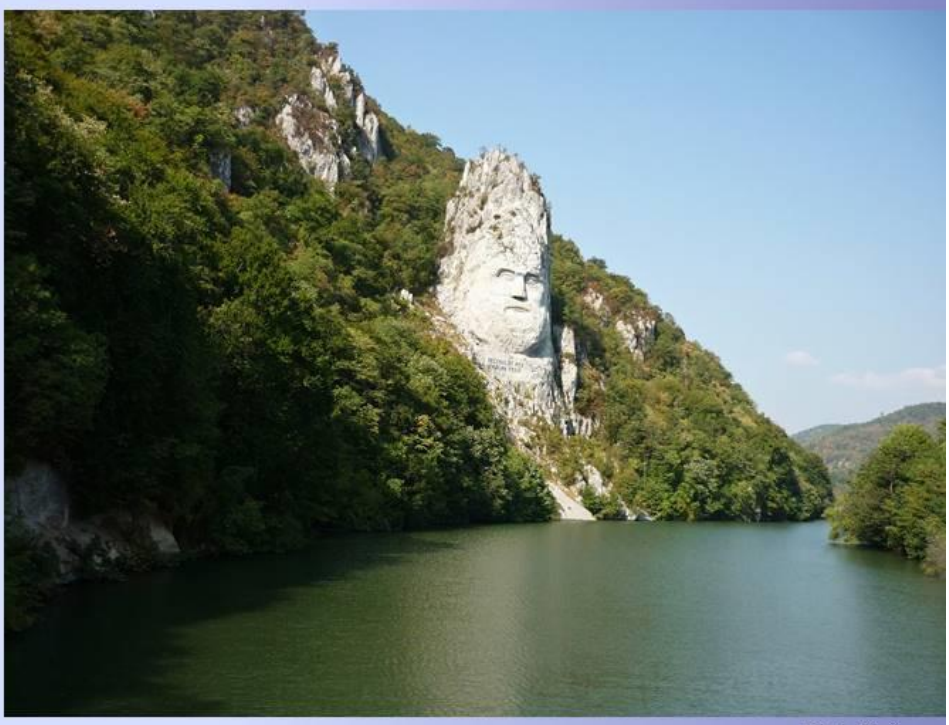

Zdroj: Pixabay

Pomôcka: preteká, resp. hraničí s 10 krajinami

...iná krajina, iný pohľad...

2.

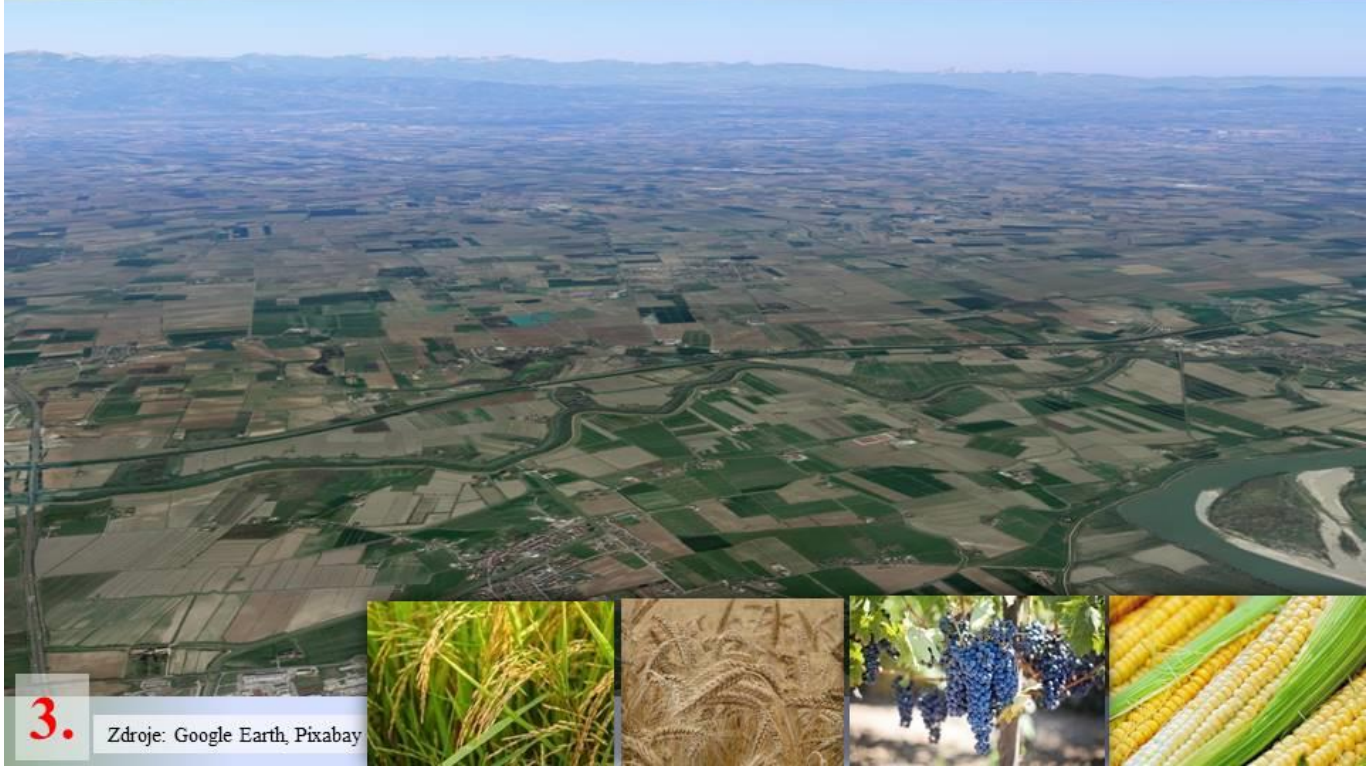

Zdroj: Pixabay

Úrodná európska nížina

3.

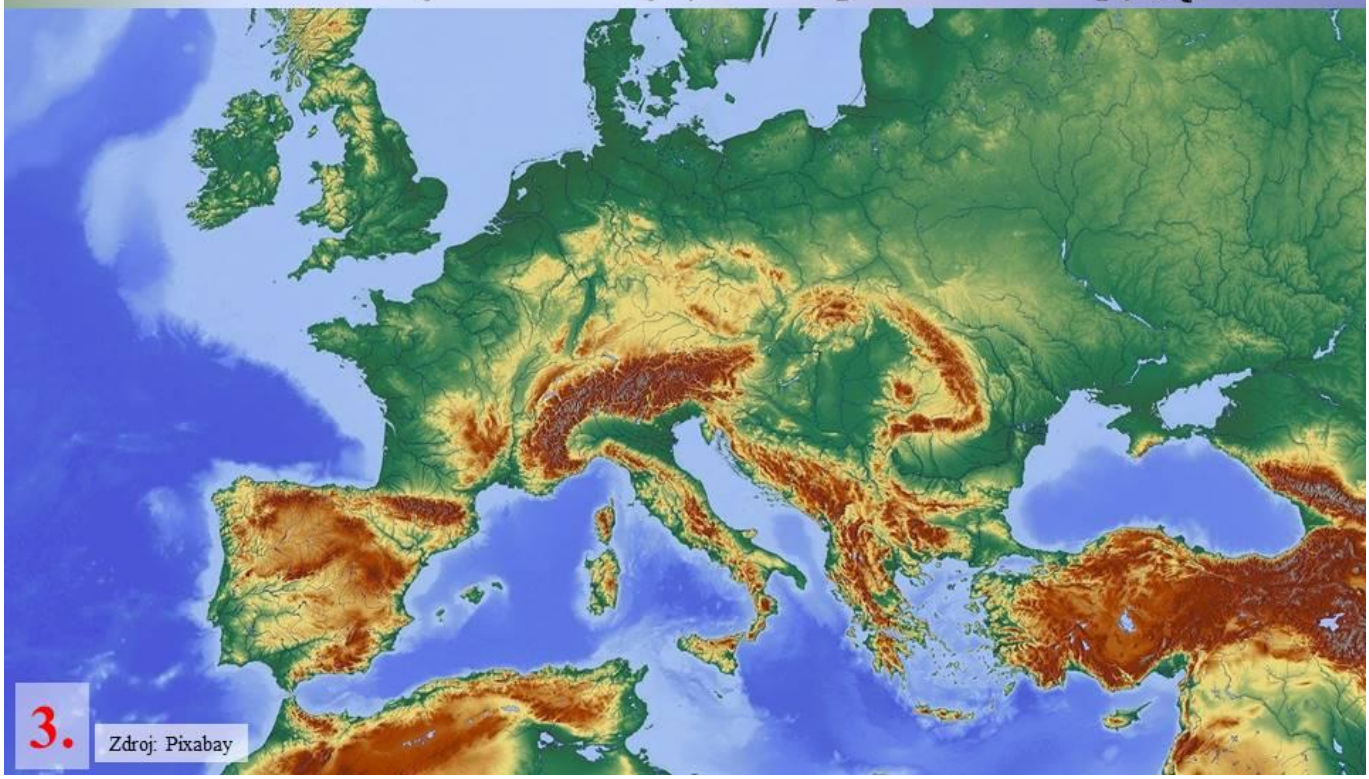

Zdroje: Google Earth, Pixabay

Pomôcka: južne od najvyššieho pohoria Európy

3.

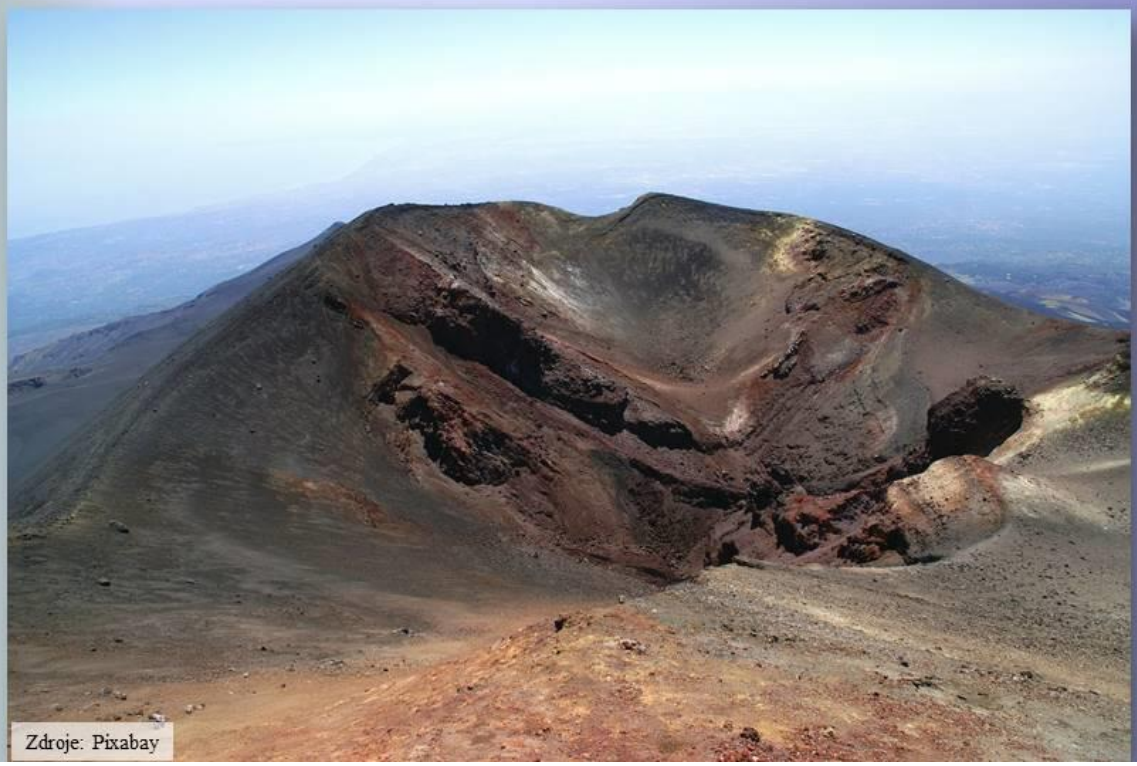

Zdroj: Pixabay

Sopka v Európe

4.

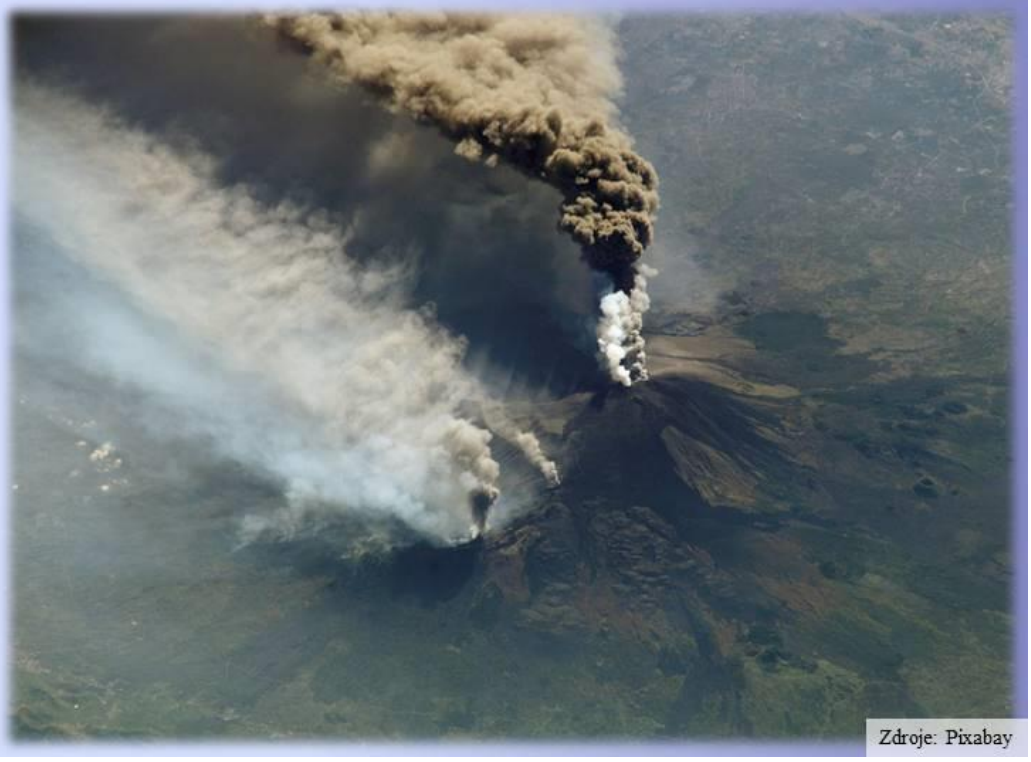

Zdroje: Pixabay

Pomôcka: najväčší ostrov v Stredozemnom mori

Výbuch sopky
(rok 2002)

4.

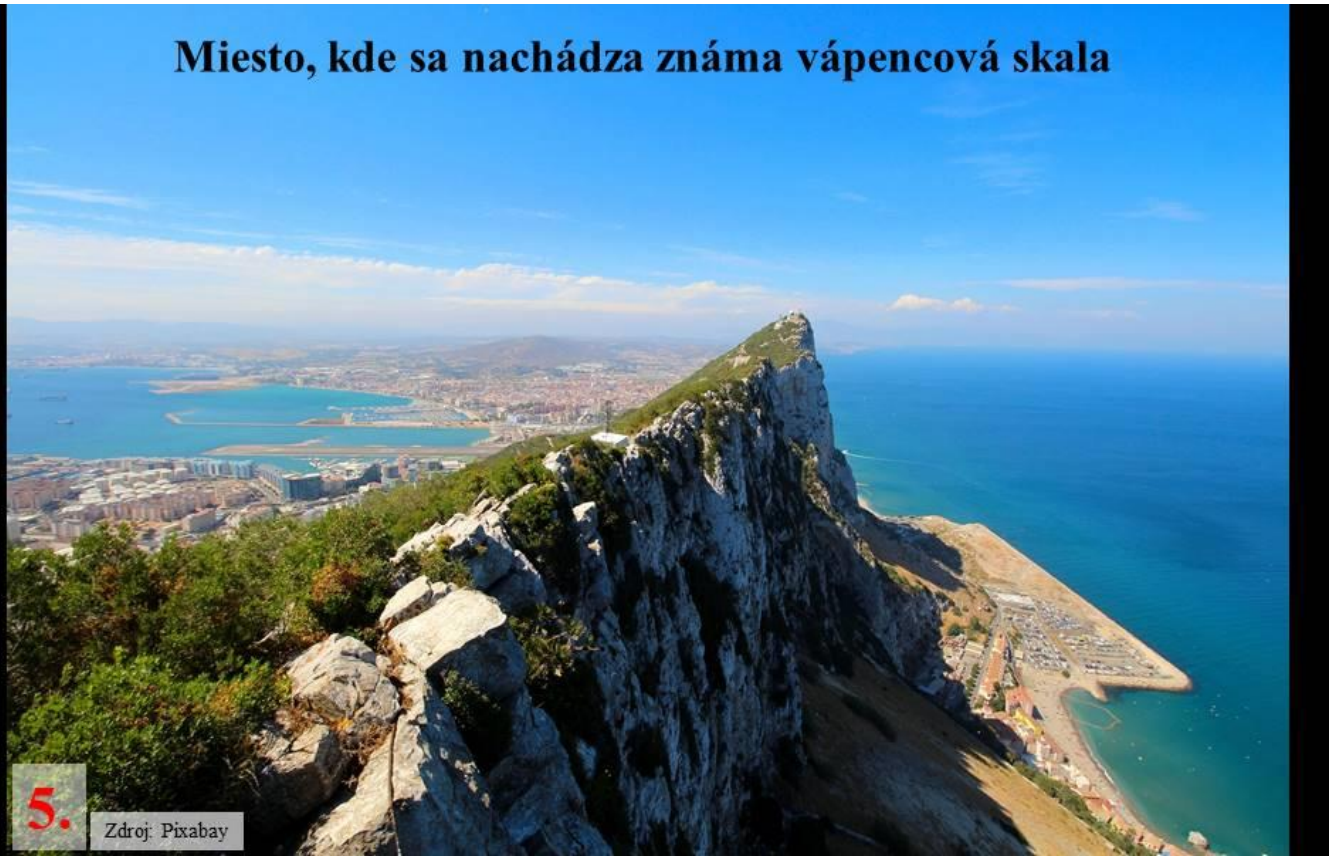

Zdroje: Pixabay

Miesto, kde sa nachádza známa vápencová skala

5.

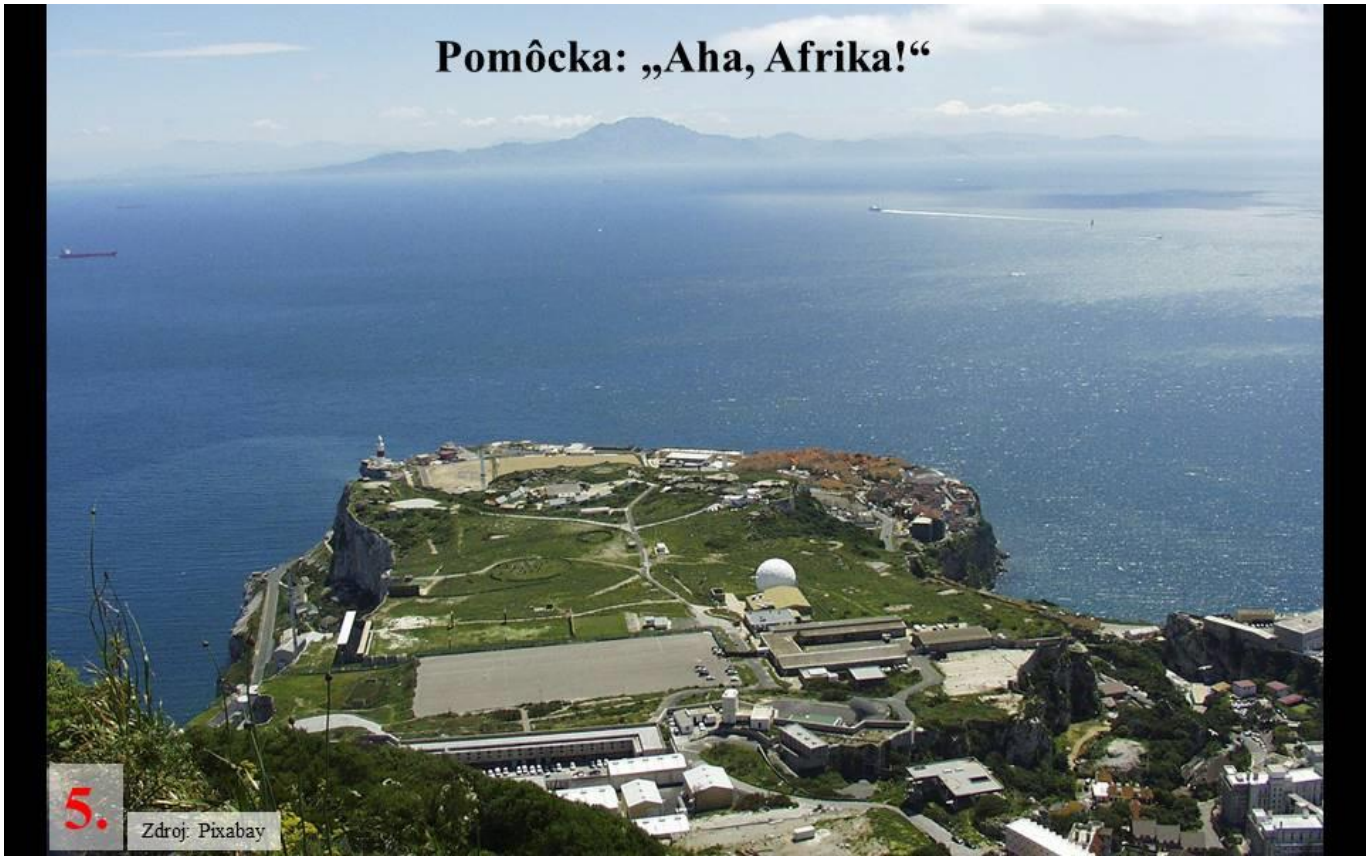

Zdroj: Pixabay

Pomôcka: „Aha, Afrika!“
5.
Zdroj: Pixabay

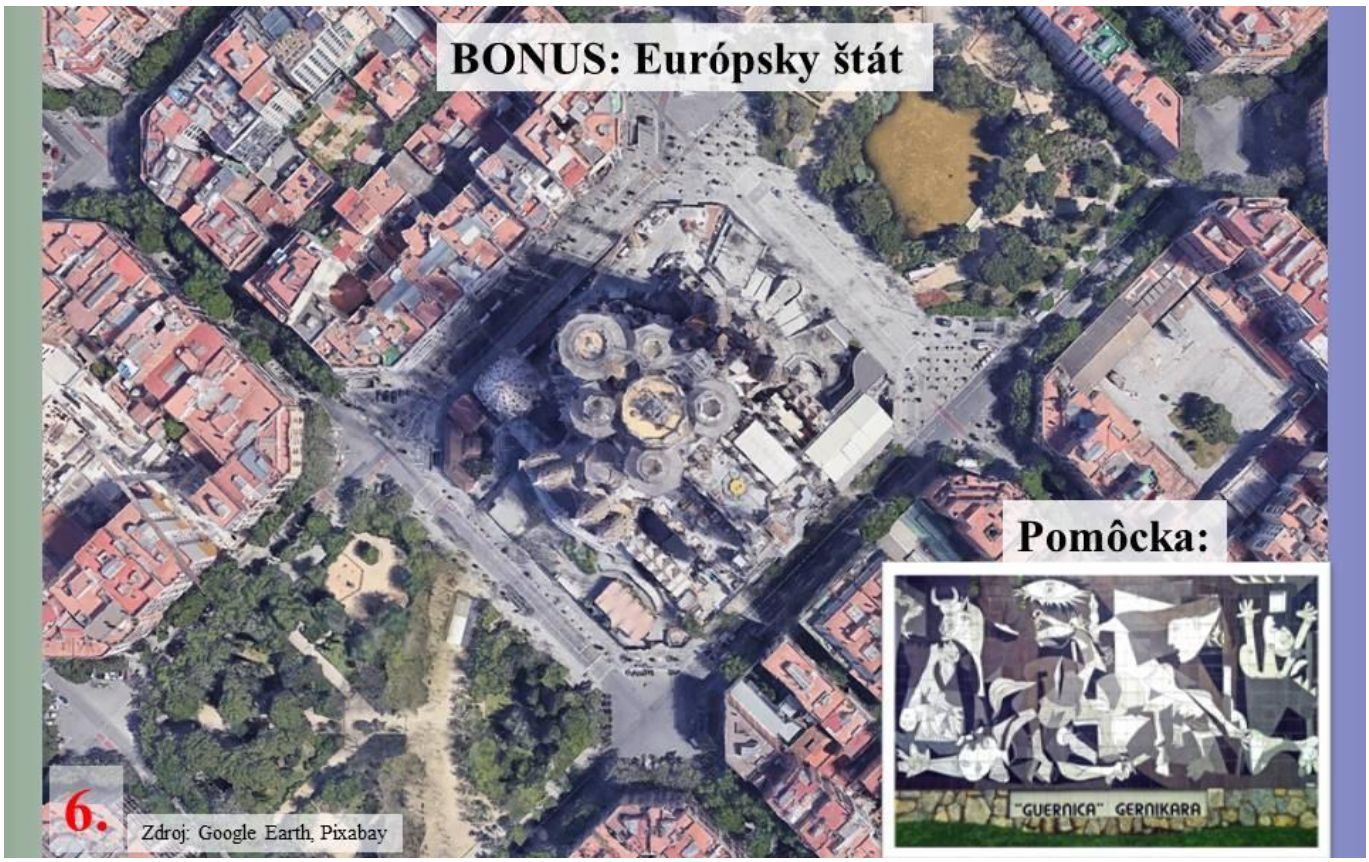
BONUS: Európsky štát
Pomôcka:
"GUERNICA" GERNIKARA
6.
Zdroj: Google Earth, Pixabay